【しょうがく1ねんせいのさんすう】

ちがいはいくつ(2)

がつ　　にち

ひきざんを しましょう。 □に すうじを かきましょう。

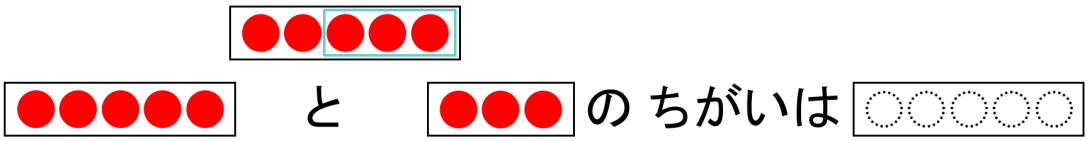

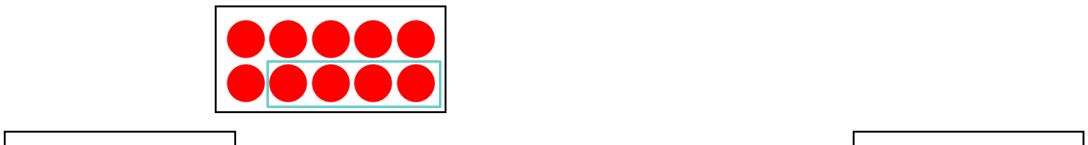

のこりのかずの
○をぬろう。

5 − 3 ＝ □

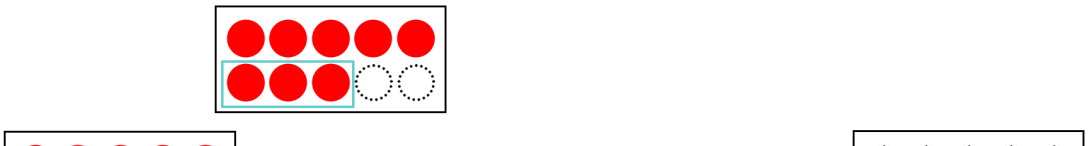

のこりのかずの
○をぬろう。

10 − 4 ＝ □

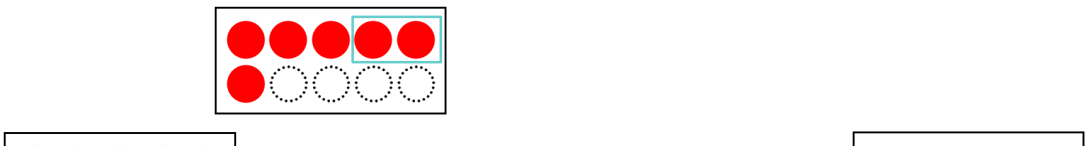

のこりのかずの
○をぬろう。

8 − 3 ＝ □

のこりのかずの
○をぬろう。

6 − 2 ＝ □

(C)知育と学習ラボ　https://casual-media.com/