【しょうがく1ねんせいのさんすう】

ちがいはいくつ(3)

がつ　　にち

ひきざんを しましょう。 □に すうじを かきましょう。

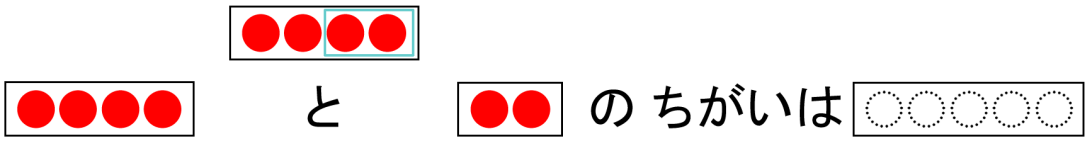

と　　の ちがいは

4 − 2 ＝ □

のこりのかずの
○をぬろう。

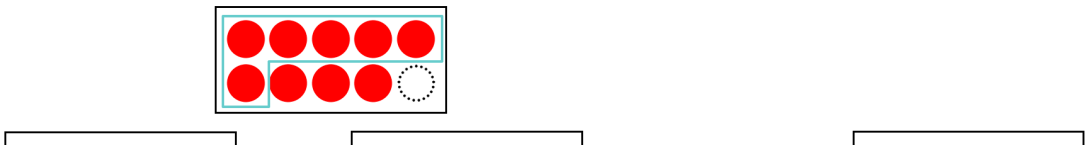

と　　の ちがいは

9 − 6 ＝ □

のこりのかずの
○をぬろう。

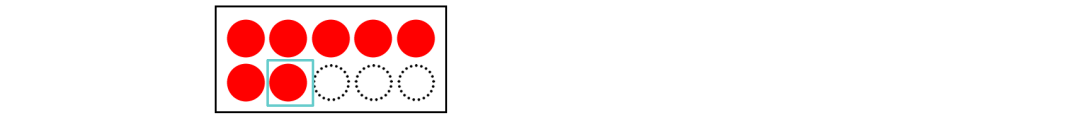

と　　の ちがいは

7 − 1 ＝ □

のこりのかずの
○をぬろう。

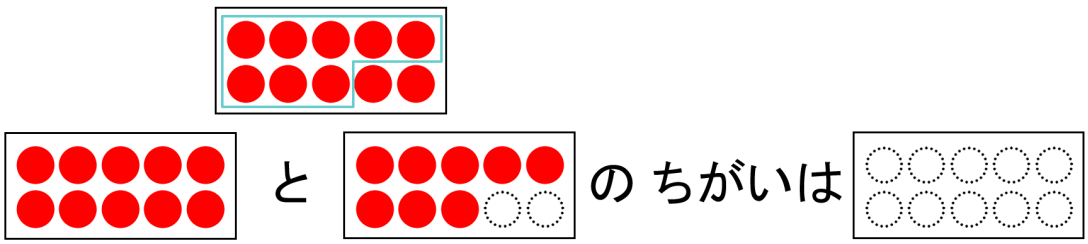

と　　の ちがいは

10 − 8 ＝ □

のこりのかずの
○をぬろう。

(C)知育と学習ラボ　https://casual-media.com/