【しょうがく1ねんせいのさんすう】

のこりはいくつ(2)

がつ　　にち

ひきざんを しましょう。 □に すうじを かきましょう。

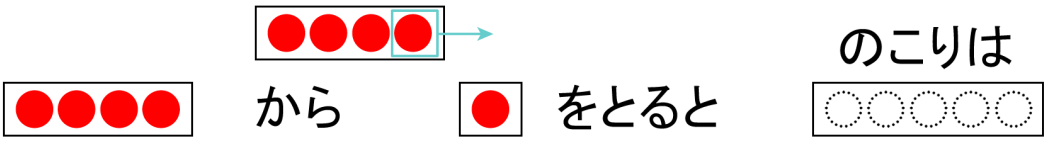

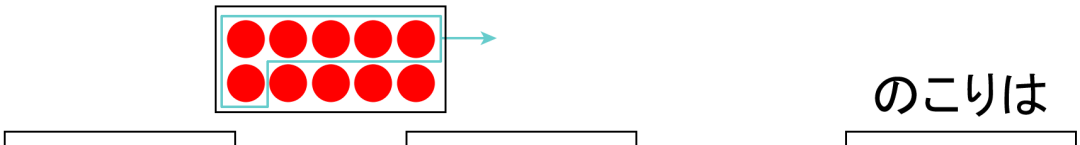

4 − 1 ＝ □

のこりのかずの○をぬろう。

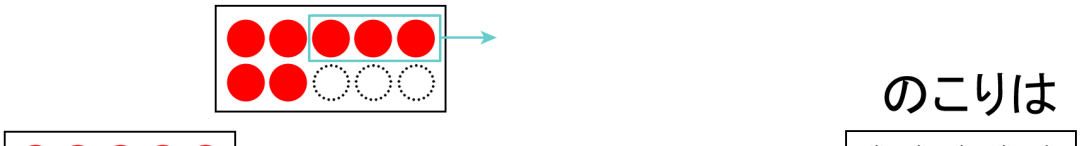

10 − 6 ＝ □

のこりのかずの○をぬろう。

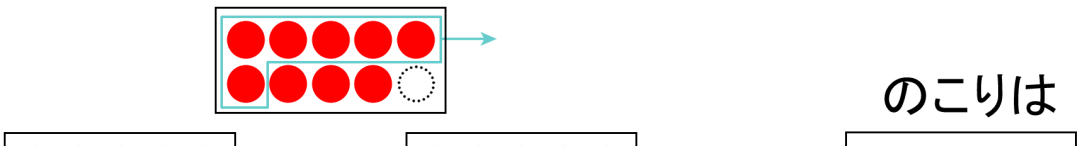

7 − 3 ＝ □

のこりのかずの○をぬろう。

9 − 6 ＝ □

のこりのかずの○をぬろう。

(C)知育と学習ラボ　https://casual-media.com/