【しょうがく1ねんせいのさんすう】

のこりはいくつ(3)

がつ　　にち

ひきざんを しましょう。 □に すうじを かきましょう。

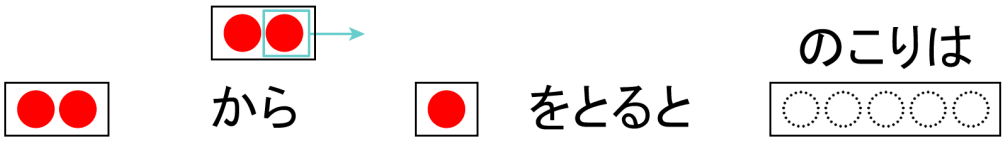

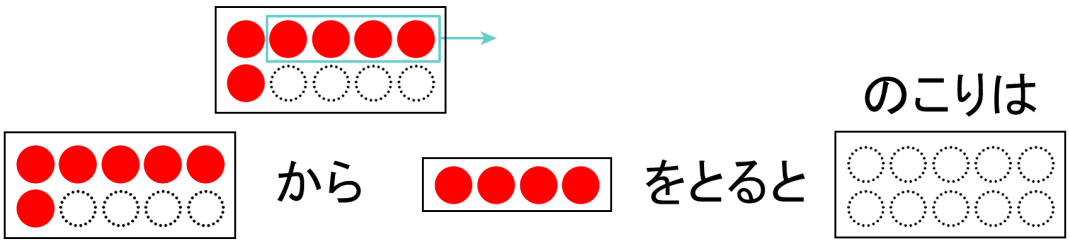

のこりは

2 − 1 ＝ □

のこりのかずの○をぬろう。

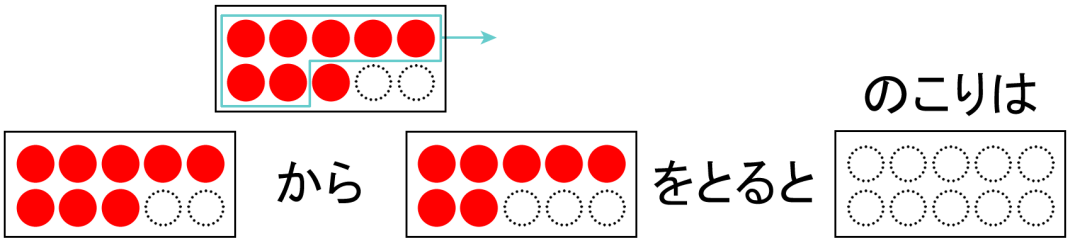

のこりは

6 − 4 ＝ □

のこりのかずの○をぬろう。

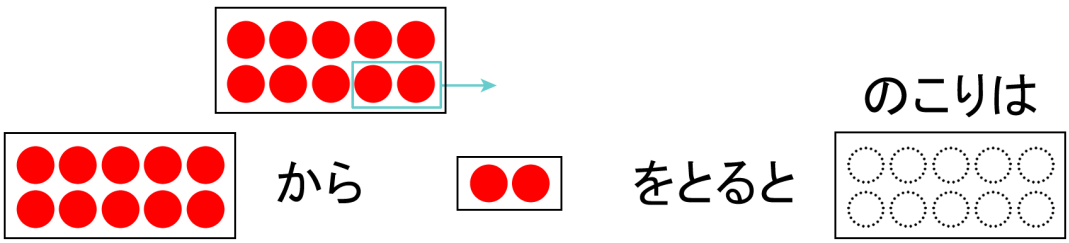

のこりは

8 − 7 ＝ □

のこりのかずの○をぬろう。

のこりは

10 − 2 ＝ □

のこりのかずの○をぬろう。

(C)知育と学習ラボ　https://casual-media.com/