【しょうがく1ねんせいのさんすう】

のこりはいくつ(4)

がつ　　にち

ひきざんを しましょう。 □に すうじを かきましょう。

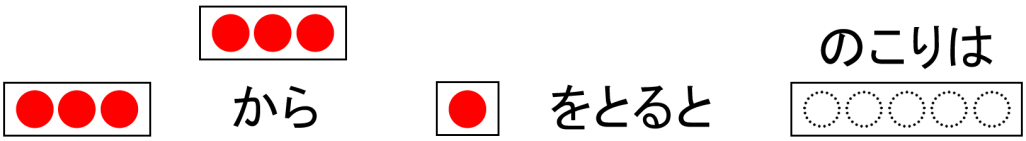

3 − 1 ＝ □

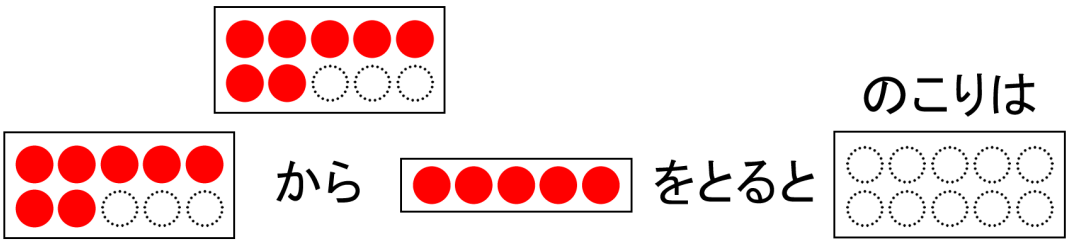

7 − 5 ＝ □

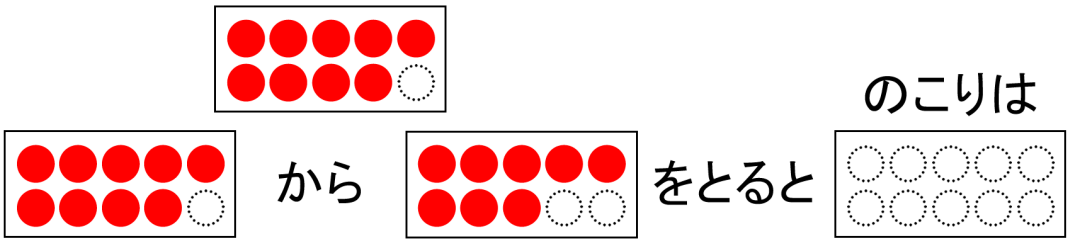

9 − 8 ＝ □

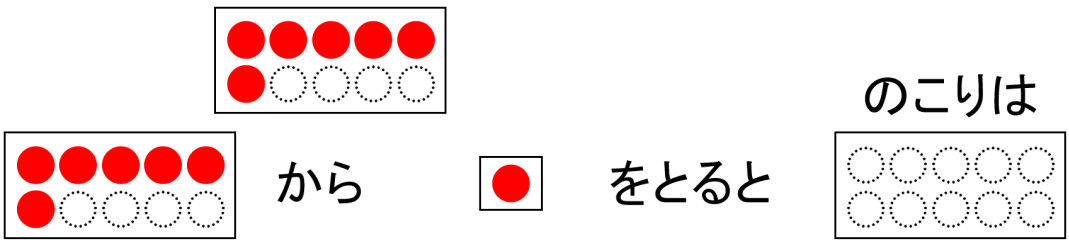

6 − 1 ＝ □

(C)知育と学習ラボ　https://casual-media.com/