【しょうがく1ねんせいのさんすう】

ちがいはいくつ(1)

がつ　　にち

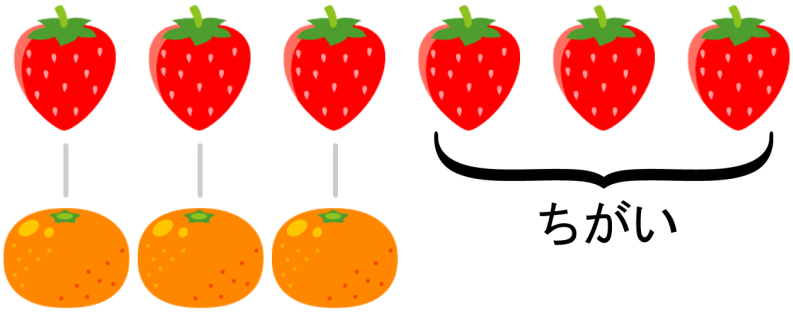

みかんと りんごの かずのちがいは いくつですか。
みかんと りんごを せんでつなぎましょう。
また、□に すうじを かきましょう。

これを しきで かくと

6 ひく 3 は □　　ちがいは □ こ

よみかた：6ひく3は□

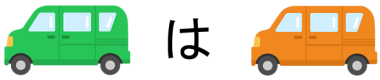
は

より、なんだい おおいですか。

□に すうじを かきましょう。

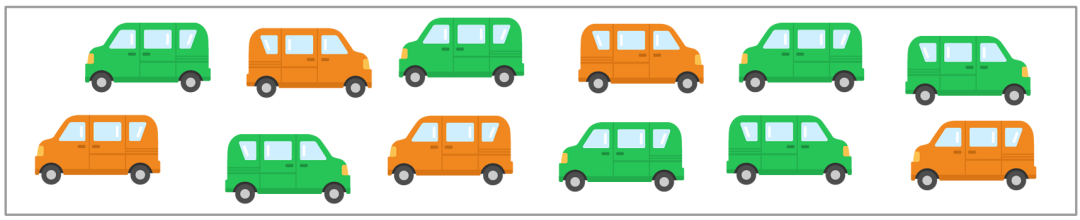

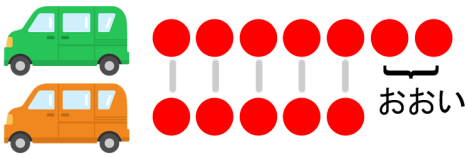

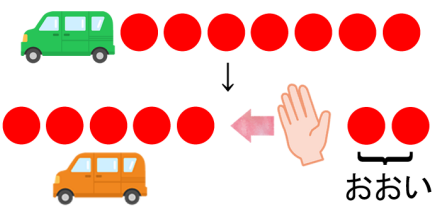

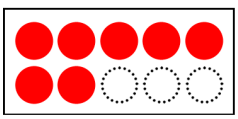
と
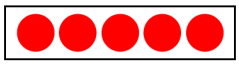
の　ちがいは
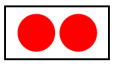

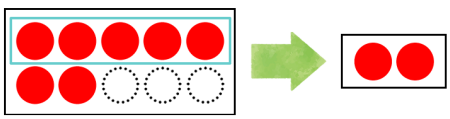

しき

□ ひく □ は □

こたえ

□ だい

(C)知育と学習ラボ　https://casual-media.com/

【しょうがく1ねんせいのさんすう】

ちがいはいくつ(2)

がつ　　にち

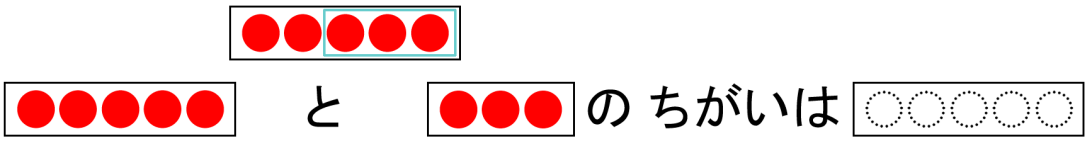

ひきざんを しましょう。 □に すうじを かきましょう。

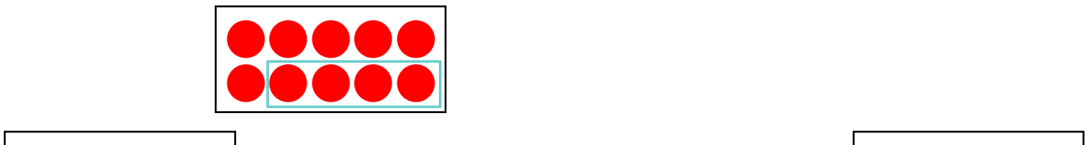

のこりのかずの
○をぬろう。

5 − 3 ＝ □

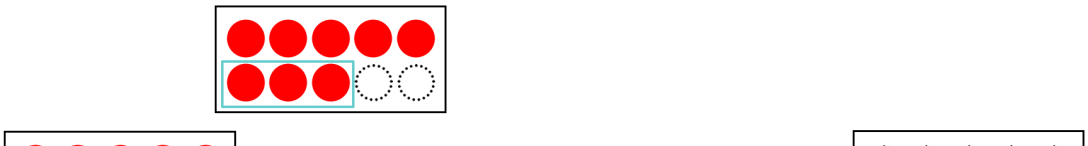

のこりのかずの
○をぬろう。

10 − 4 ＝ □

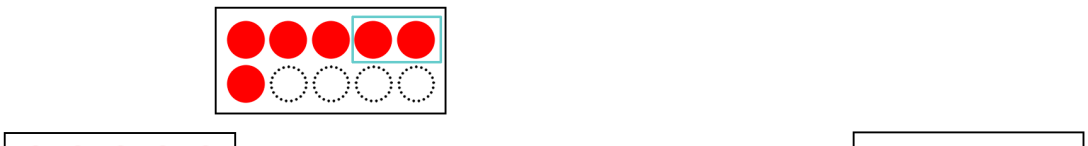

のこりのかずの
○をぬろう。

8 − 3 ＝ □

のこりのかずの
○をぬろう。

6 − 2 ＝ □

(C)知育と学習ラボ　https://casual-media.com/

【しょうがく1ねんせいのさんすう】

ちがいはいくつ(3)

がつ　　にち

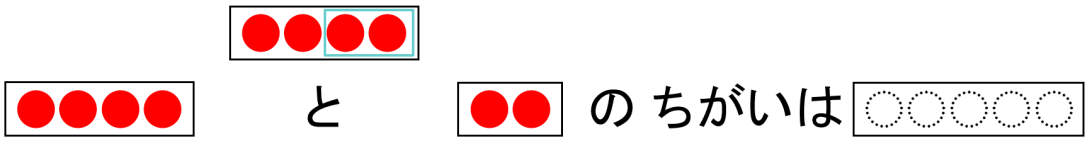

ひきざんを しましょう。 □に すうじを かきましょう。

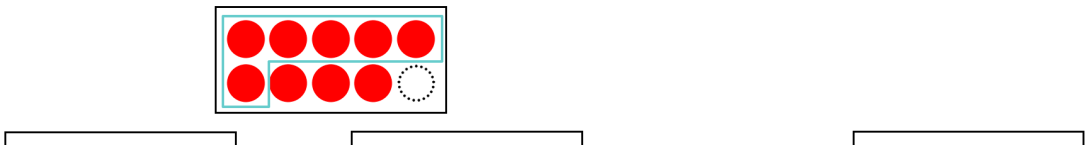

と　　の ちがいは

4 − 2 ＝ □

のこりのかずの
○をぬろう。

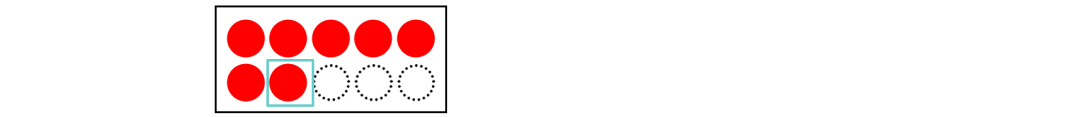

と　　の ちがいは

9 − 6 ＝ □

のこりのかずの
○をぬろう。

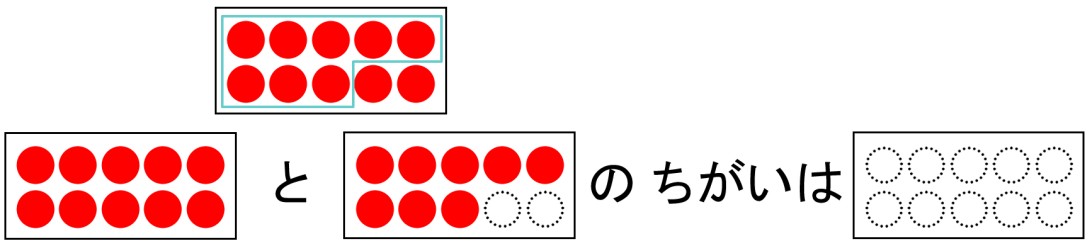

と　　の ちがいは

7 − 1 ＝ □

のこりのかずの
○をぬろう。

と　　の ちがいは

10 − 8 ＝ □

のこりのかずの
○をぬろう。

(C)知育と学習ラボ　https://casual-media.com/

【しょうがく1ねんせいのさんすう】

ちがいはいくつ(4)

がつ　　にち

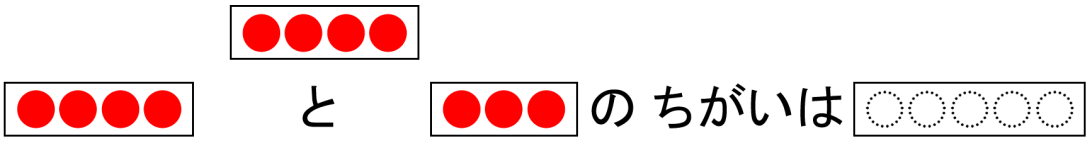

ひきざんを しましょう。 □に すうじを かきましょう。

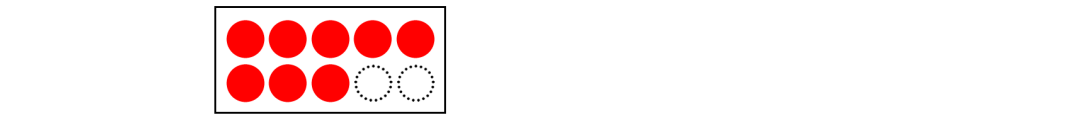

と　　の ちがいは

4 － 3 ＝ □

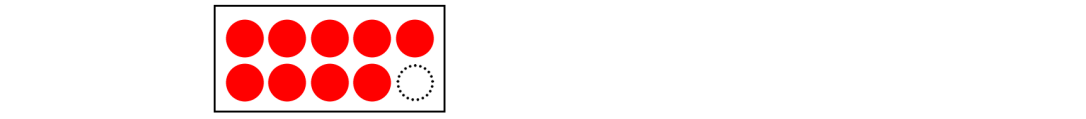

と　　の ちがいは

8 － 5 ＝ □

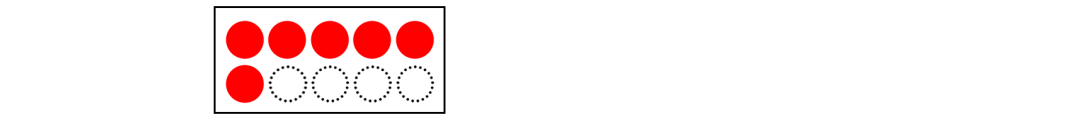

と　　の ちがいは

9 － 1 ＝ □

と　　の ちがいは

6 － 5 ＝ □

(C)知育と学習ラボ　https://casual-media.com/